	COMIÓ…(PINTO LA CANTIDAD INDICADA)	¿CUÁNTAS LE QUEDAN? (DIBUJJO LA CANTIDAD QUE SOBRARON Y ESCRIBO EL NÚMERO)
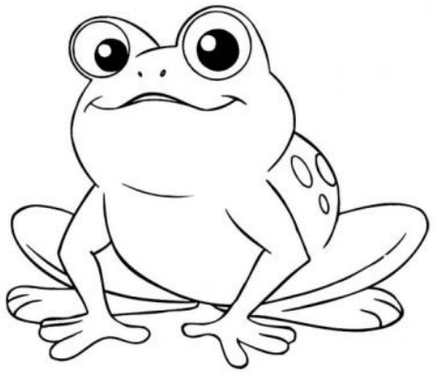	7 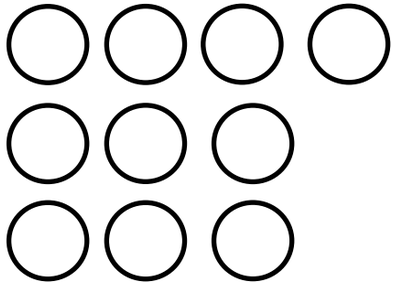	
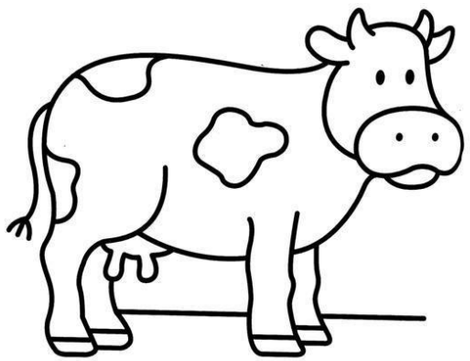	4 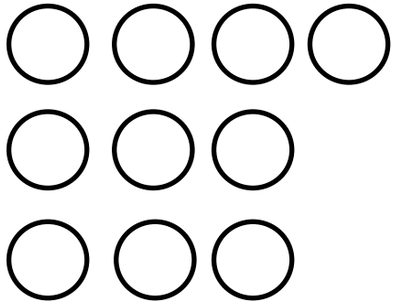	